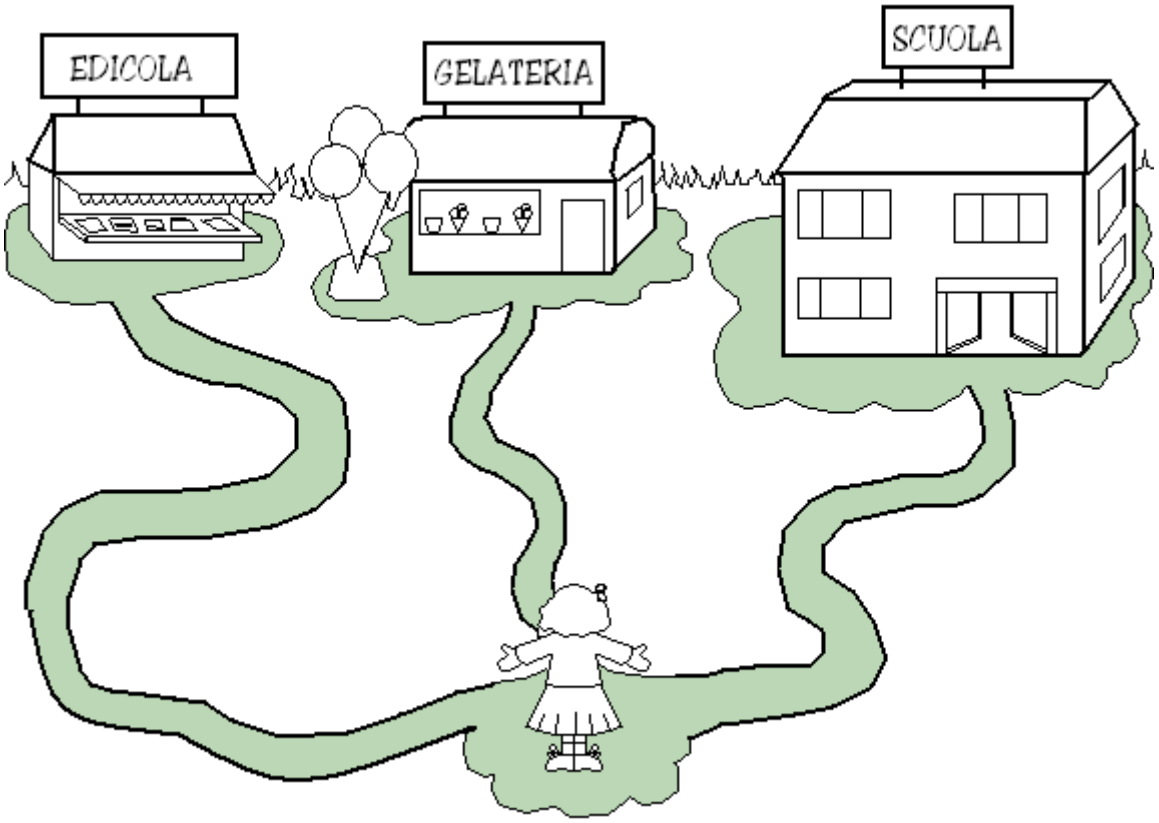

Osserva il disegno. Con un colore traccia i percorsi e dopo rispondi alle domande.

1. Se Alice prende la strada a destra, dove arriva?

.....

2. Che cosa trova se percorre la strada alla sua sinistra?

.....

3. E se cammina lungo la strada davanti a sé, dove giunge?

.....

ALUNNO..... CLASSE.....

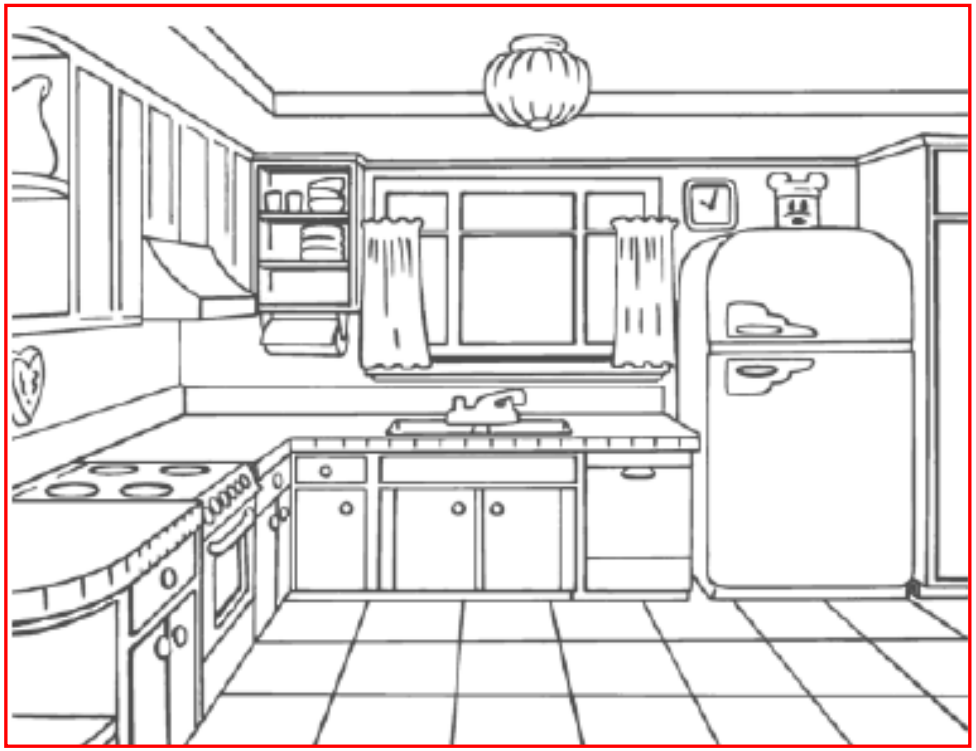

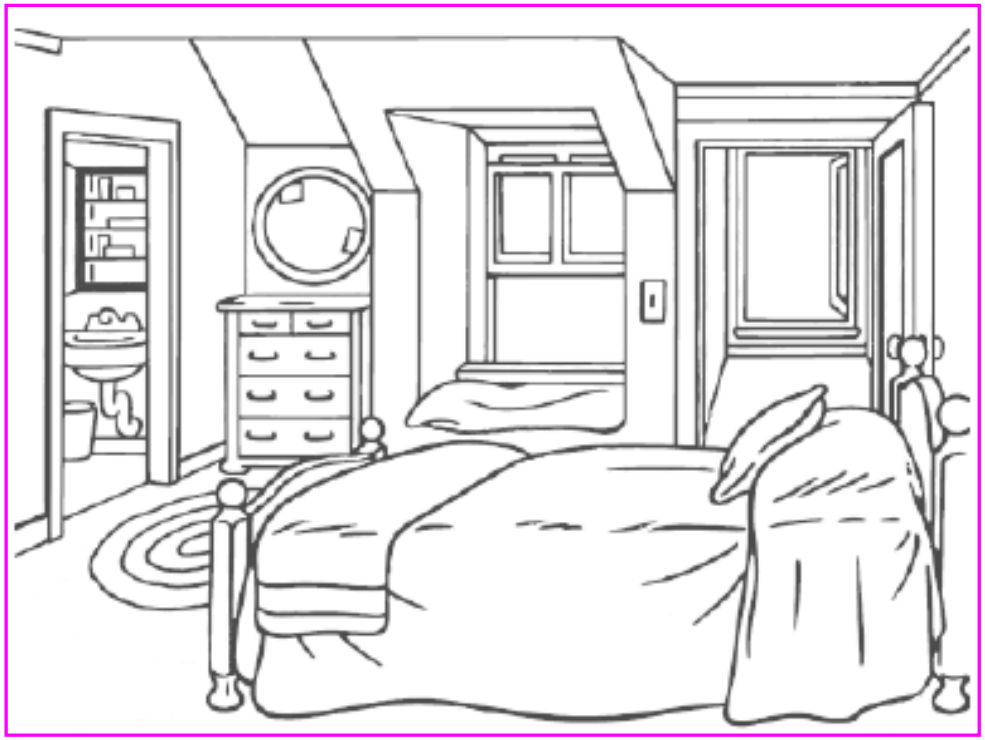

Osserva questi due disegni e scrivi sotto ad ognuno di quale ambiente si tratta. Poi riempi la tabella indicando la funzione degli elementi scritti.

....

ELEMENTO	SERVE A...
Frigorifero	
Fornelli	
Lavandino	
Letto	
Cassettiera	

ALUNNO ..... CLASSE.....